レベル ★★★
学習した日 月 日

17-

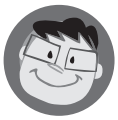

04 矢印の方向から見るとどう見える?(4)

サイコロの形をしたつみ木がたくさんつんであります。矢印の方向からみると、正方形はいくつみえますか。右のます目に、見え方をかいて考えなさい。

Q1

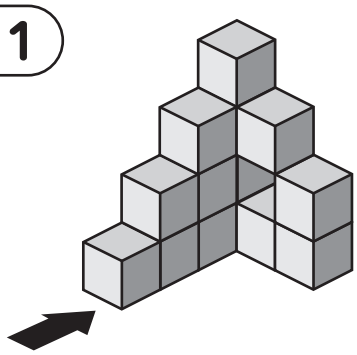

こたえ

Q2

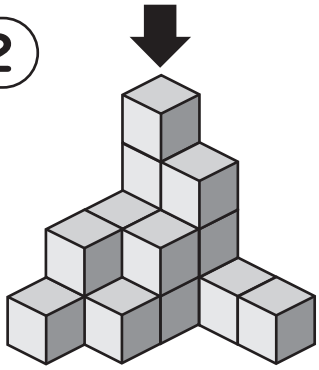

こたえ

Q3

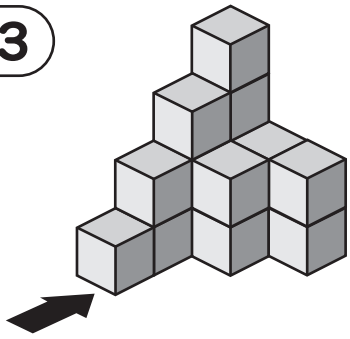

こたえ

Q4

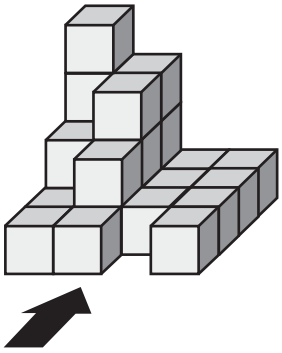

こたえ